Rechenbuch 1. Klasse

DUDEN

Dorothee Raab

Mein erstes Rechenbuch

1. Klasse

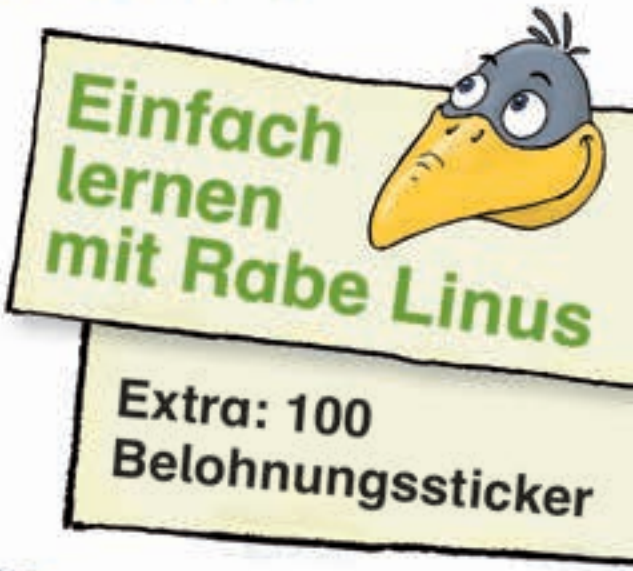

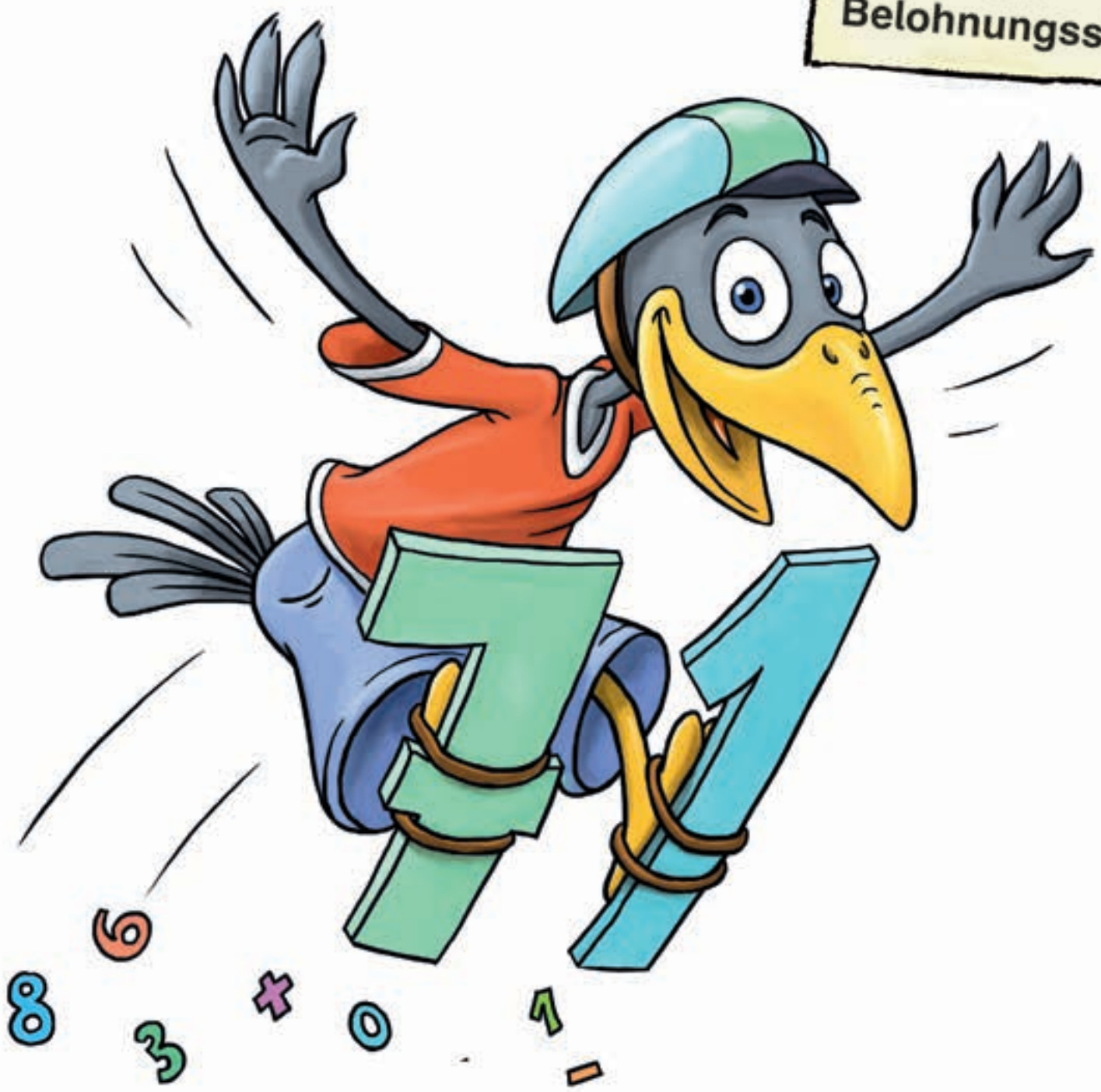

Vorwort

Liebe(r) _____ (dein Name),

in diesem Buch
kannst du alles lernen, üben und wiederholen, was du im Fach Mathematik im ersten Schuljahr wissen musst, und hast gleichzeitig viel Spaß! Du übst das Zählen und Schreiben sowie Zuordnen von Zahlen. Außerdem löst du Plus- und Minusaufgaben im Zahlenraum bis 20.
Das Buch ist in vier Kapitel unterteilt:

1 Zahlen von 1 bis 10
2 Rechnen bis 10
3 Zahlen von 11 bis 20
4 Rechnen bis 20

Rabe Linus
begleitet dich beim Lernen und Üben. Ganz hinten im Buch findest du mehr als 100 Linus-Aufkleber. Jede bearbeitete Übungsseite darf gestickert werden – einfach einen Linus auf das vorgesehene Feld kleben! Natürlich kannst du das Buch auch selbst gestalten, indem du die Bilder bunt ausmalst.

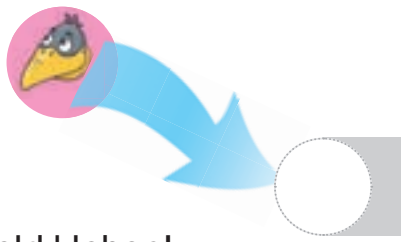

Die Lösungen
findest du ab Seite 74.

Und nun: Viel Spaß und Erfolg beim Lernen!

Dorothee Raab

Dorothee Raab

Mein erstes großes Rechenbuch

1. Klasse

Einfach lernen mit Rabe Linus

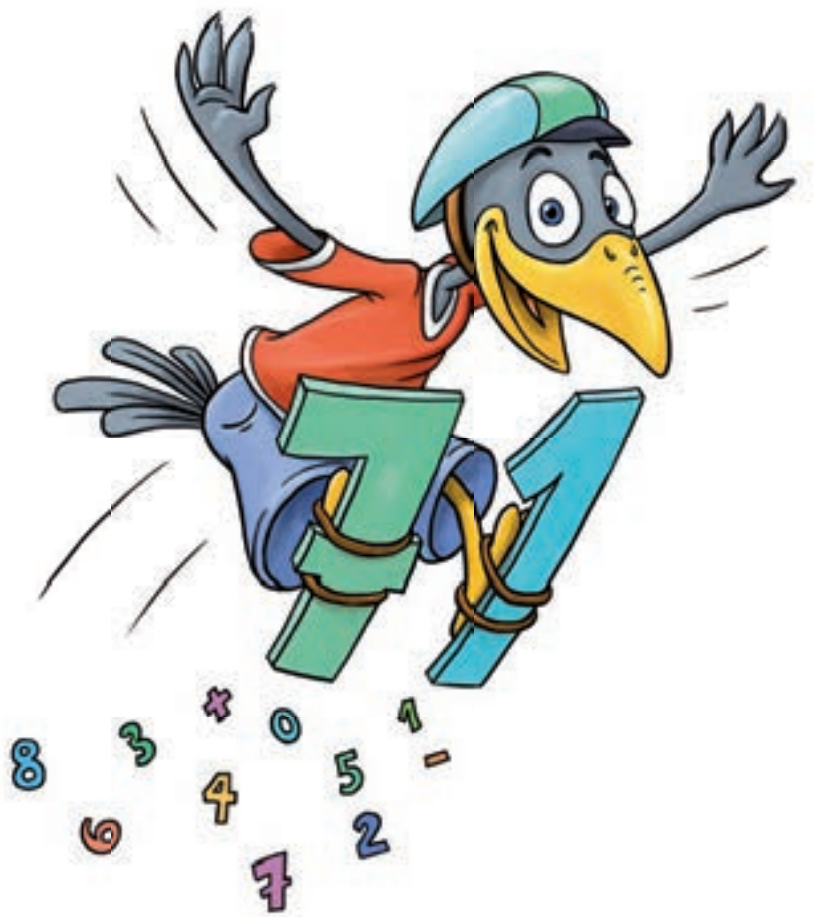

Cornelsen
SCRIPTOR

Inhalt

1 Zahlen von 1 bis 10

Vorübung zur 1, eins 4
1, eins 5
Vorübung zur 2, zwei 7
2, zwei 8
3, drei 10
1 bis 3 12
Vorübung zur 4, vier 13
4, vier 14
Vorübung zur 5, fünf 16
5, fünf 17
1 bis 5 18
6, sechs 20
1 bis 6 21
7, sieben 22
1 bis 7 23
8, acht 25
9, neun 26
1 bis 9 27
10, zehn 29
Zählen und Zahlen zuordnen 31

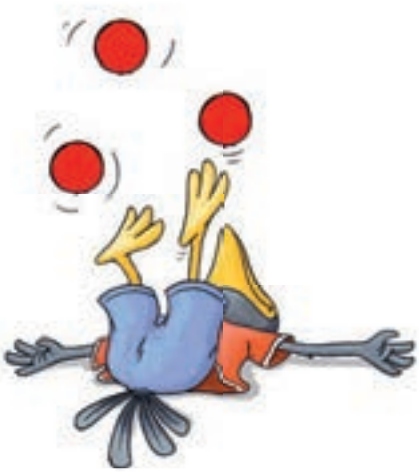

2 Rechnen bis 10

Plusrechnen 32
Zahlen zerlegen 39
Tauschaufgaben 44
Minusrechnen 46
Plus- und Minusrechnen 48
Rechnen in Tabellen 49

3 Zahlen von 11 bis 20

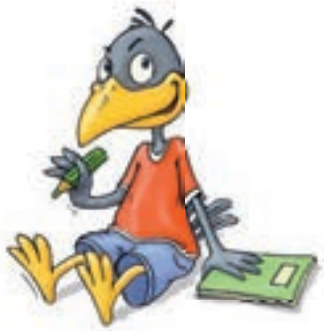

11, elf 50
12, zwölf 51
13, dreizehn 52
14, vierzehn; 15, fünfzehn 53
16, sechzehn 54
17, siebzehn; 18, achtzehn 55
19, neunzehn 56
20, zwanzig 57
Zahlenbänder 58
Würfelspiel 59
Größer oder kleiner 60
Zahlen von 1 bis 20 schreiben 61

4 Rechnen bis 20

Plusrechnen 62
Plusrechnen mit Zehnerübergang 66
Plusrechnen und Zahlen zerlegen 68
Zahlen zerlegen 69
Minusrechnen 70
Minusrechnen mit Zehnerübergang 72

Lösungen 74

Zahlen-Domino zum Ausschneiden . . . 77

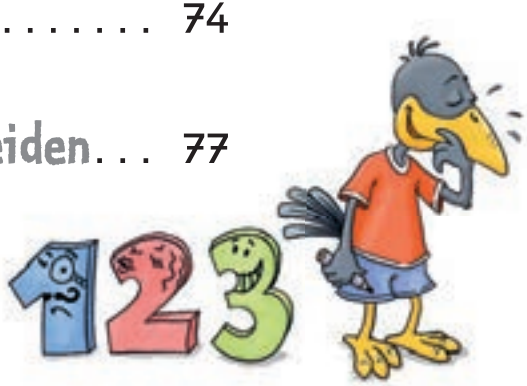

Vorübung zur 1, eins

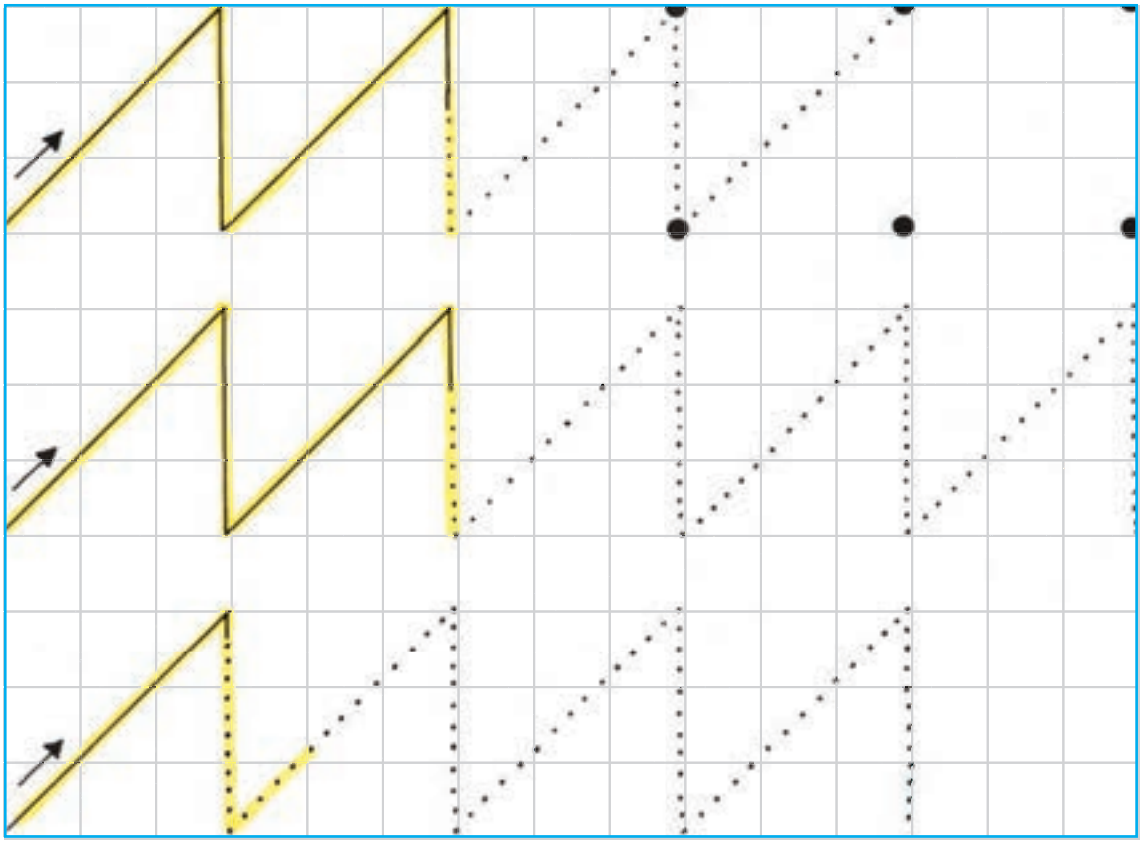

Schau, wie der Grashüpfer hüpfen kann.

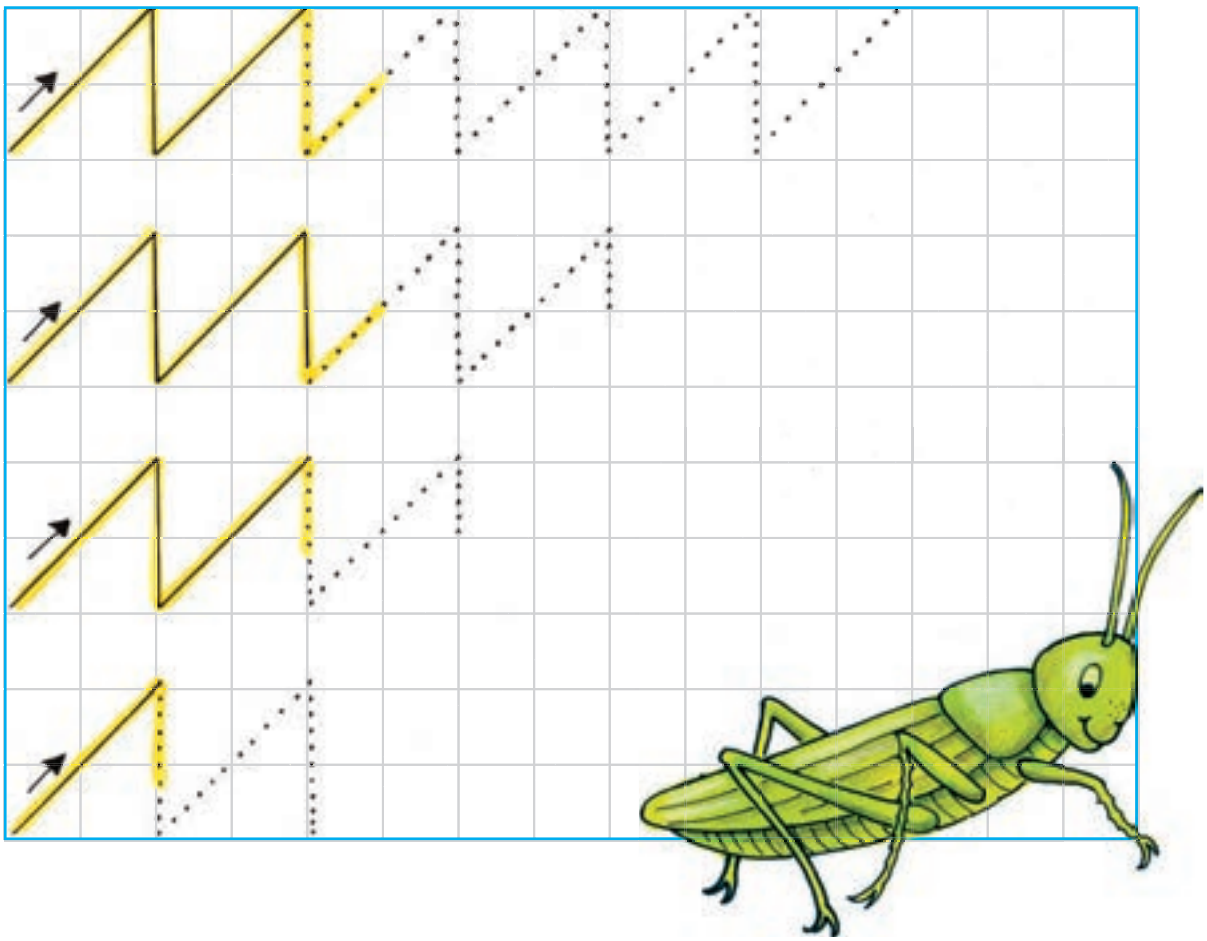

Ziehe die Linien weiter.

1, eins

Schreibe in die großen Einsen viele bunte Einsen.

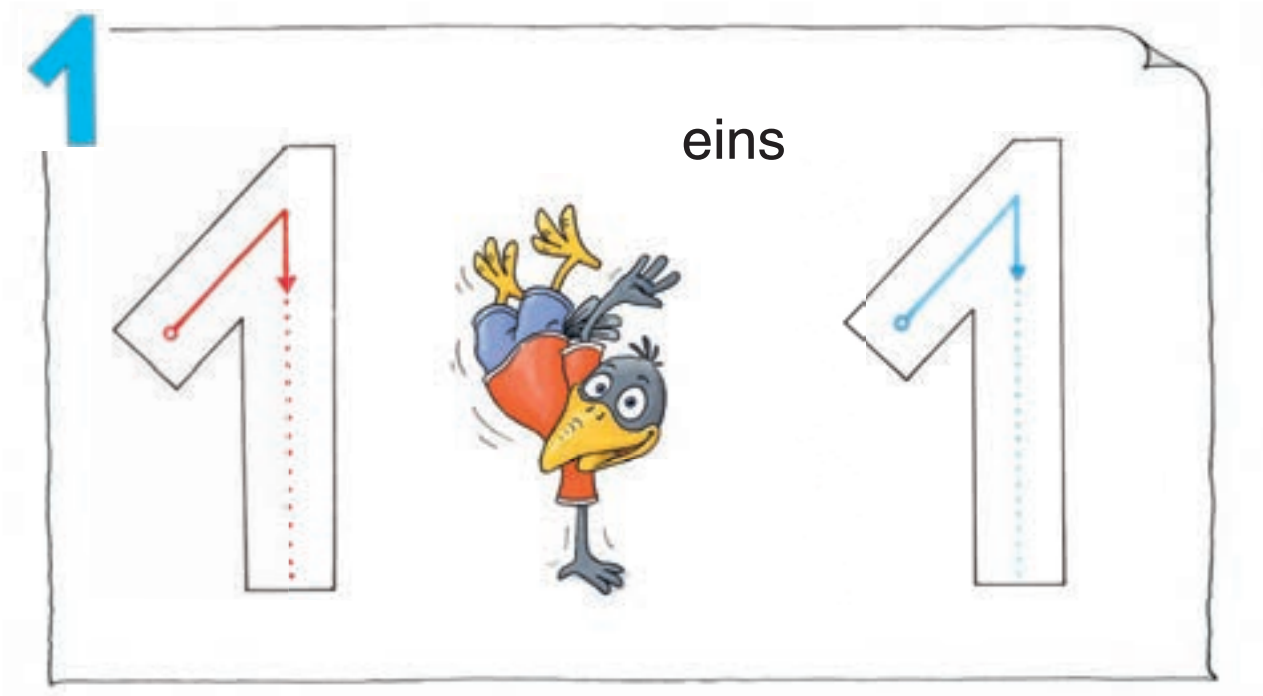

Zeichne alle Zacken nach.

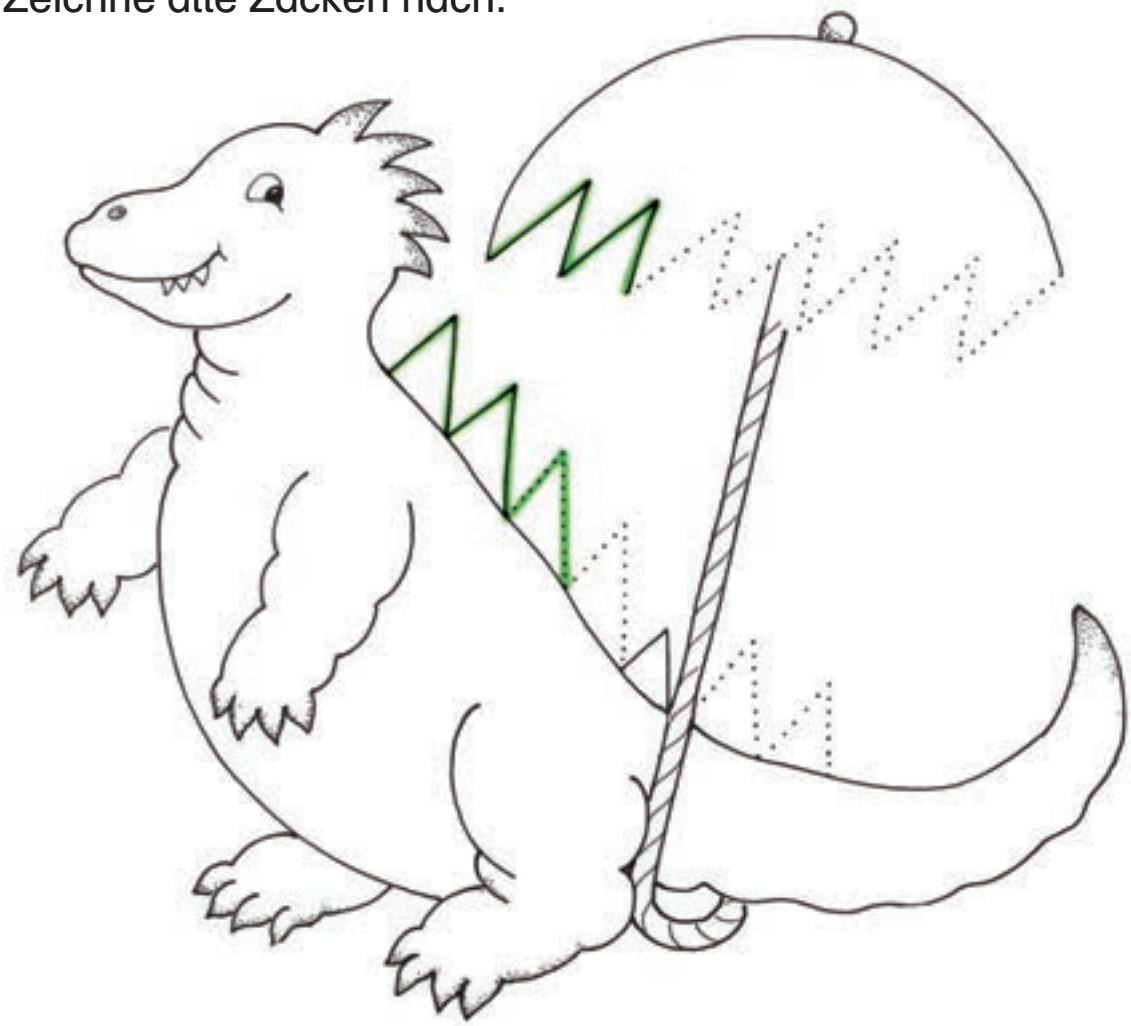

1, eins

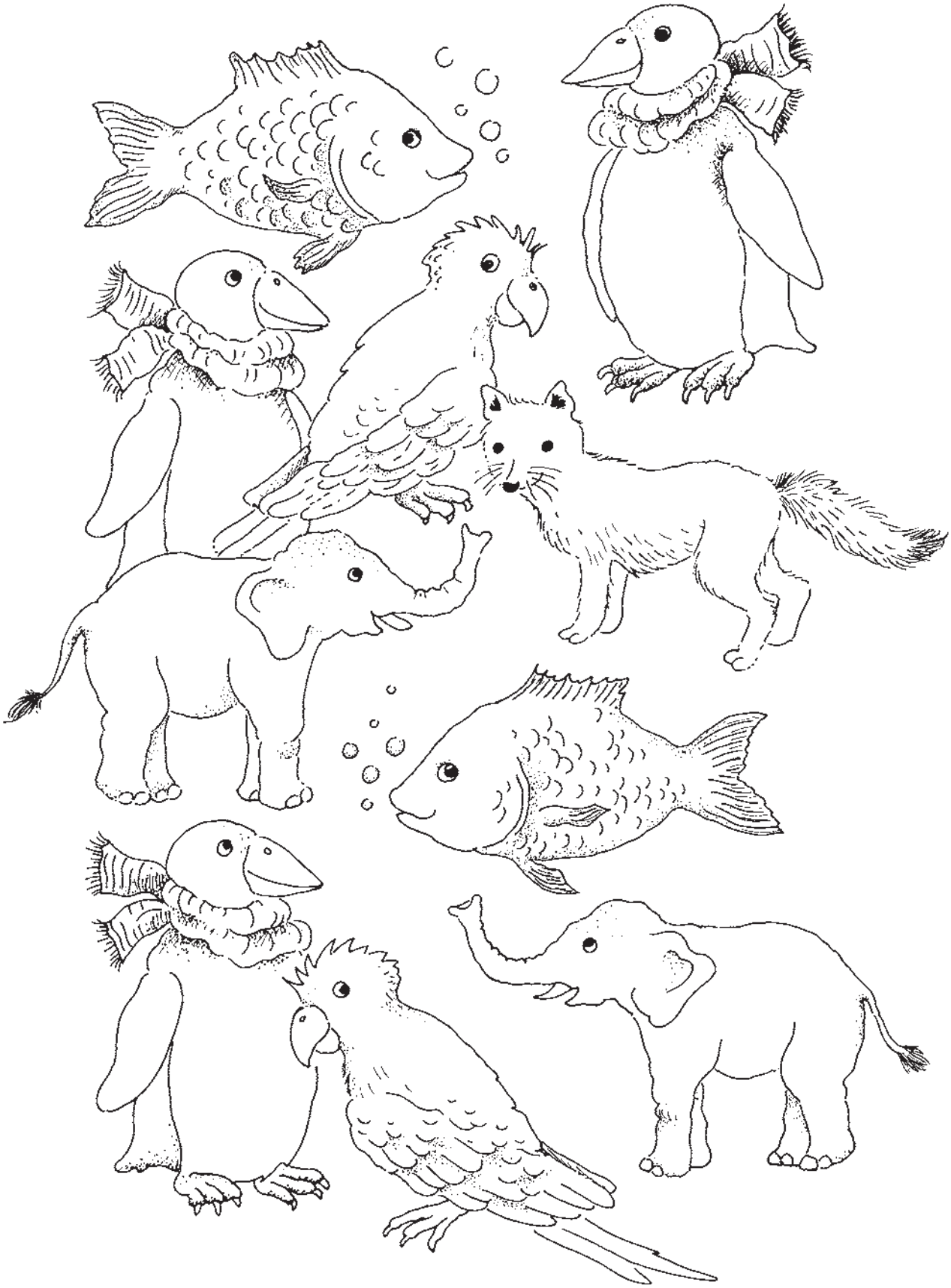

Welches Tier siehst du nur einmal? Male es an.

Vorübung zur 2, zwei

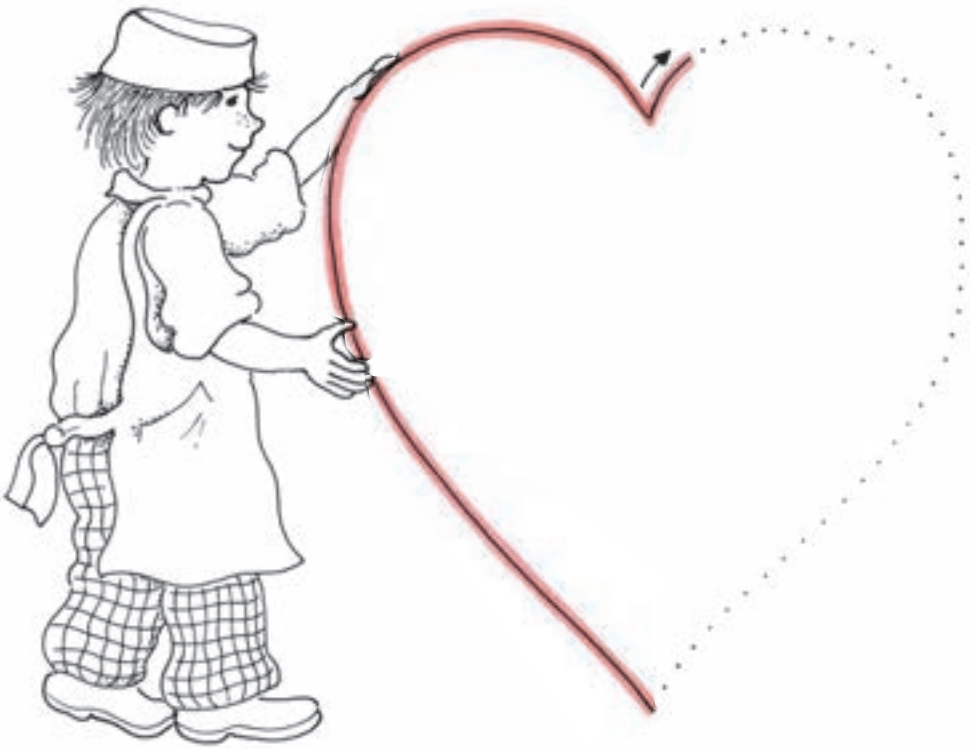

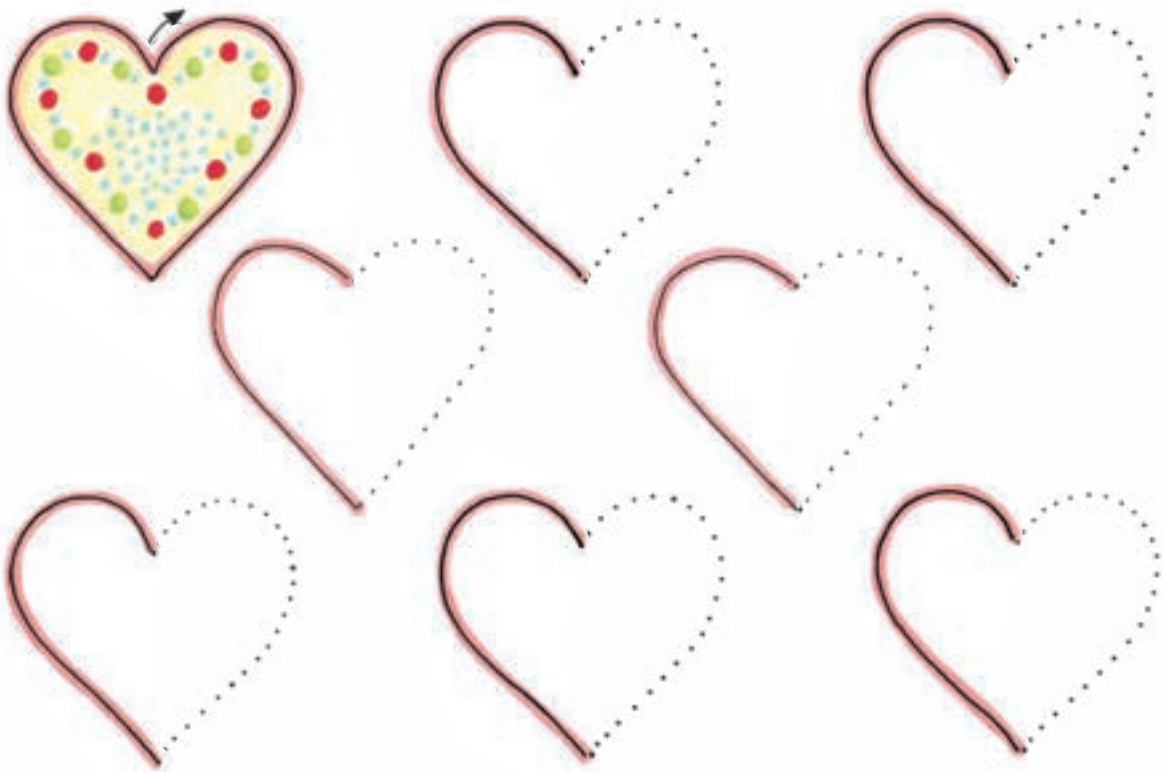

Hilfst du dem Bäcker, die Herzen fertig zu backen?
Ziehe die gepunkteten Linien nach.

2, zwei

Schreibe in die große 2 viele bunte Zweien.

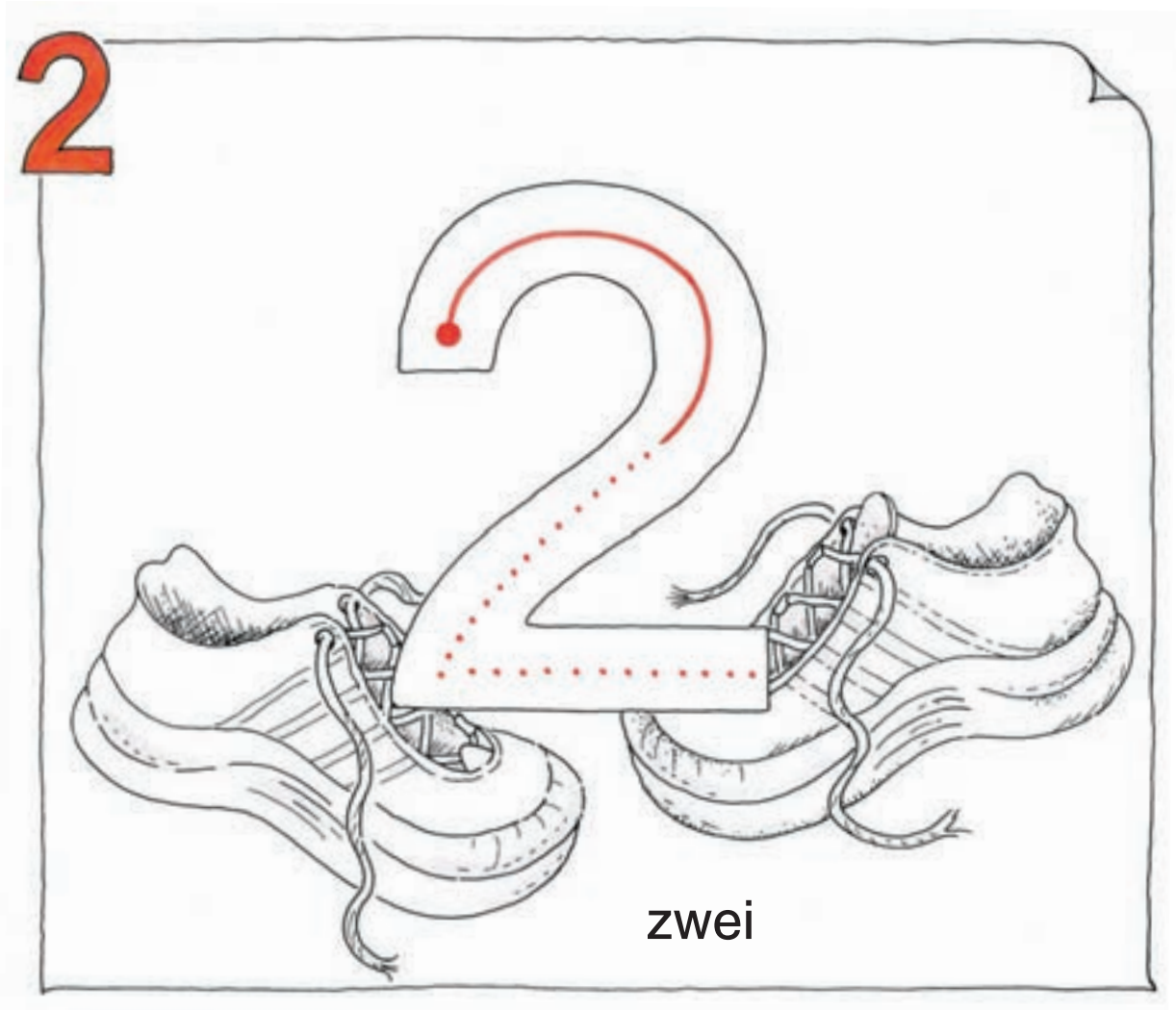

Hier kannst du die 2 üben.

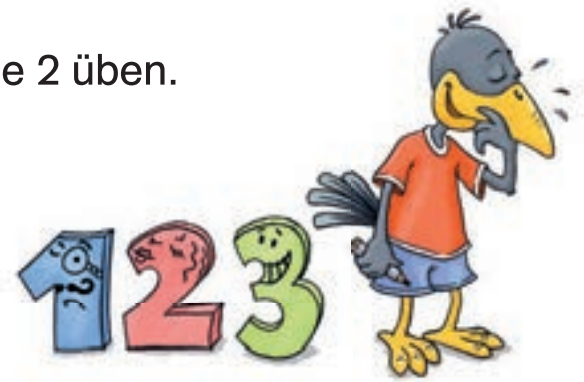

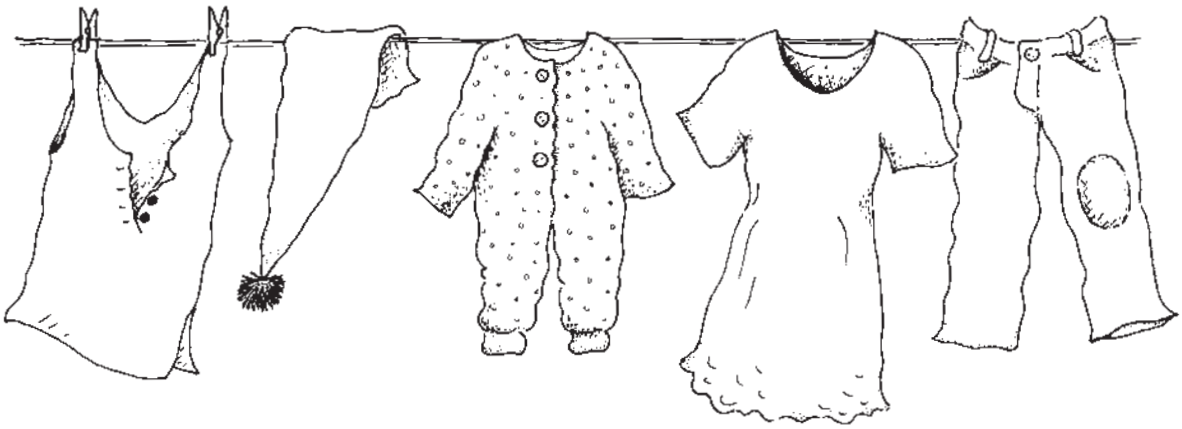

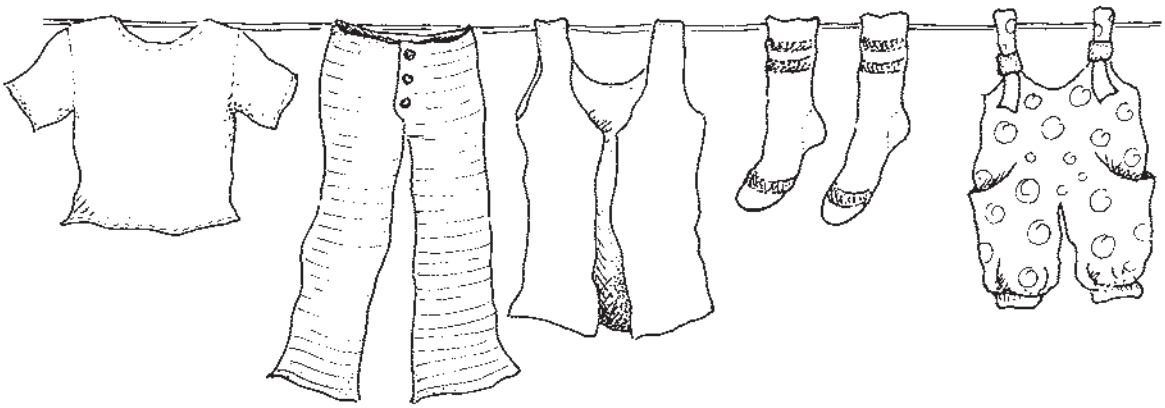

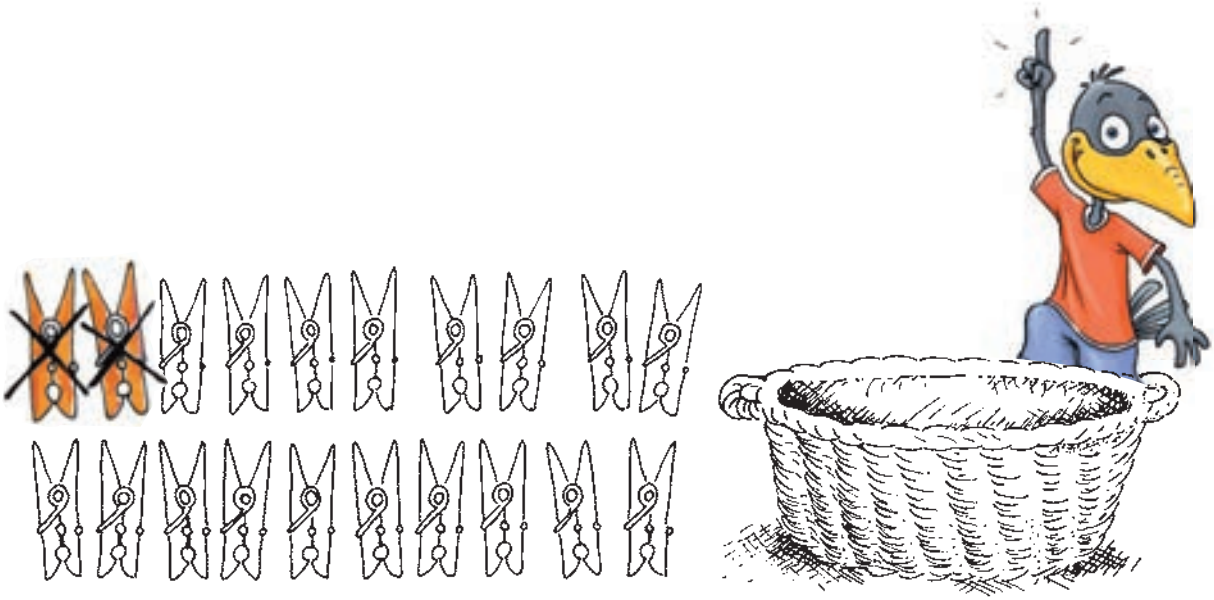

Kannst du die Wäsche aufhängen? Zeichne an jedes Teil 2 Klammern und streiche sie unten aus.

3, drei

Schreibe in die große 3 viele bunte Dreien.

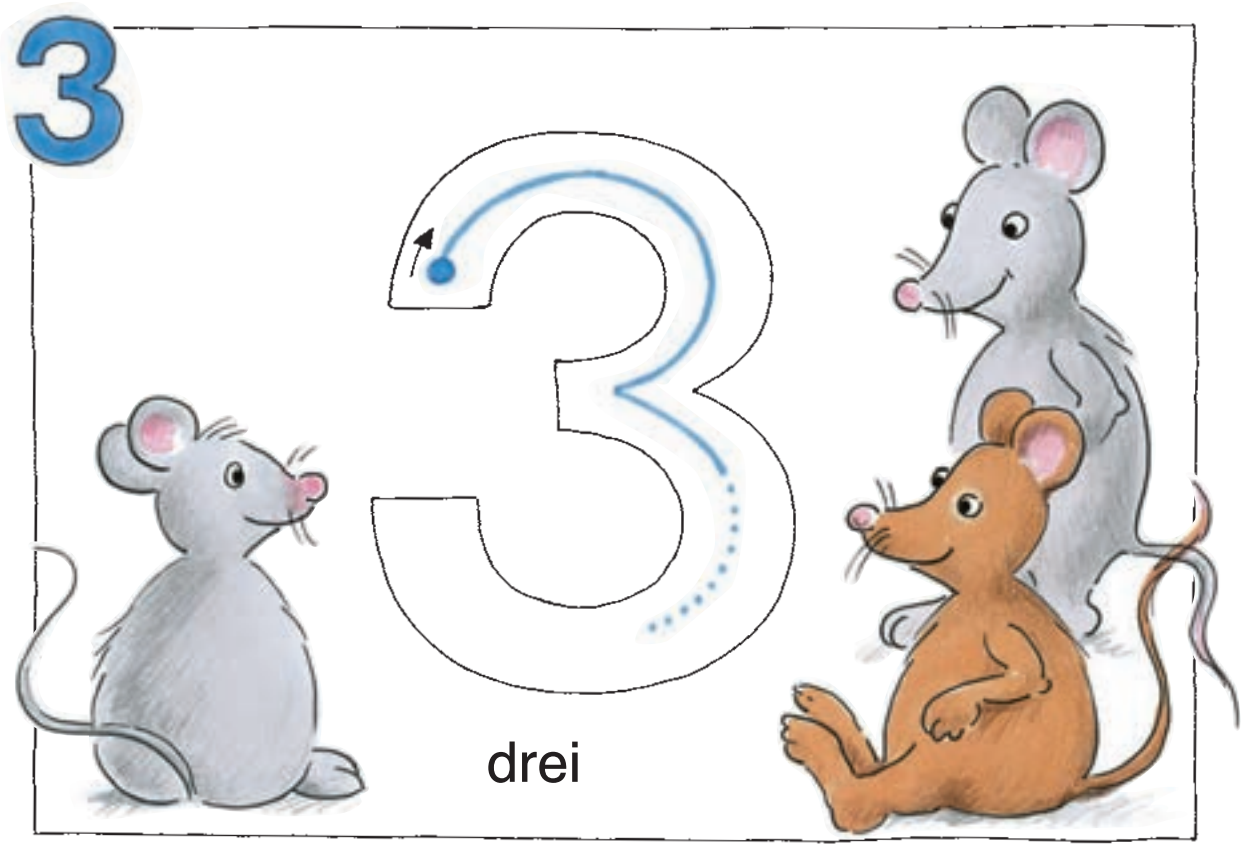

Kreise die Würfel mit 3 Punkten ein.

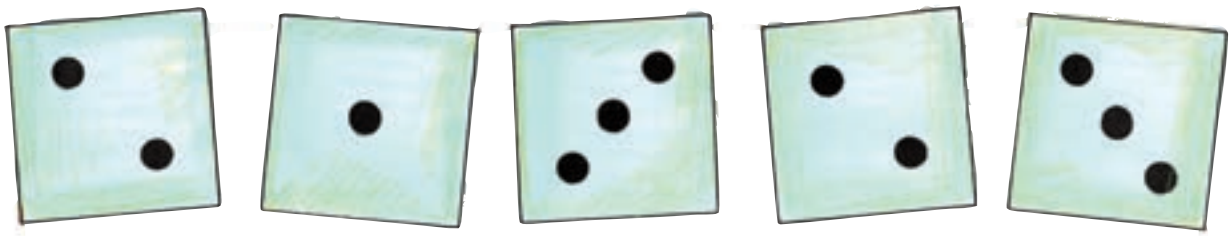

Hier kannst Du die 3 üben.

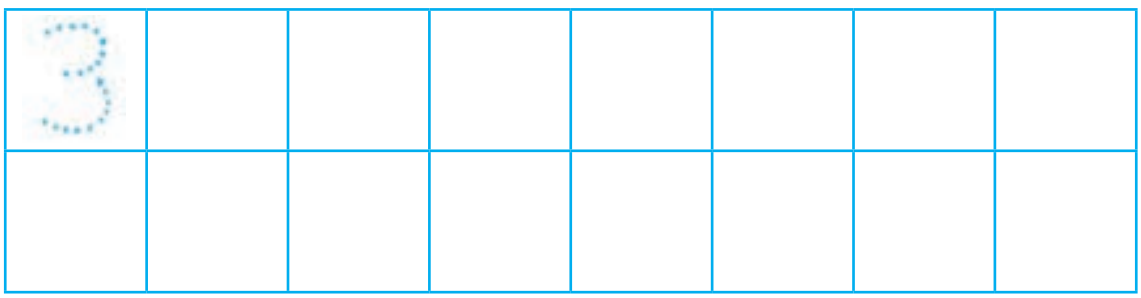

3, drei

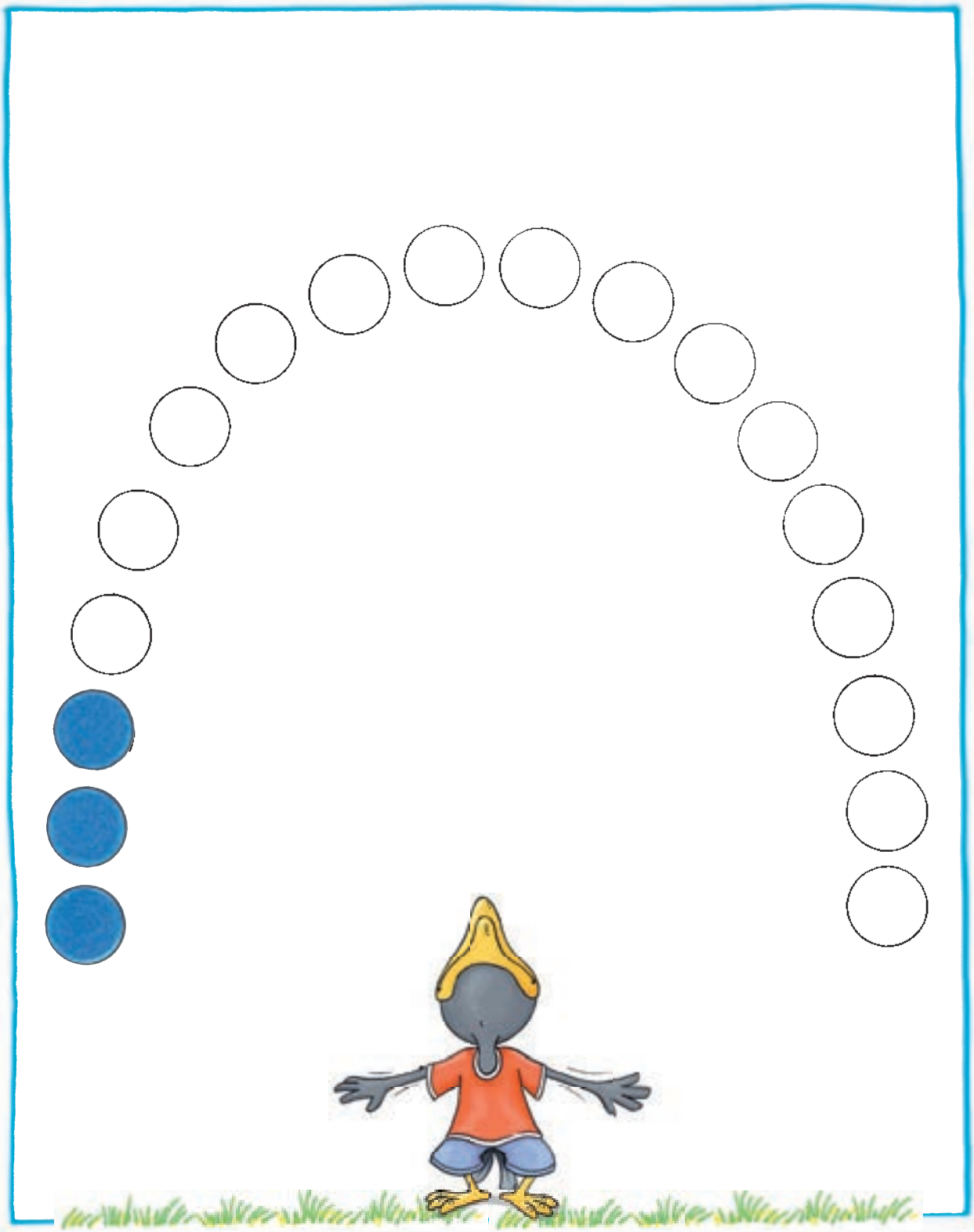

Linus spielt mit vielen bunten Bällen.
Male immer 3 in der gleichen Farbe an.

1 bis 3

Schreibe die Zahlen und male die dazu passende Anzahl von Perlen in verschiedenen Farben an.

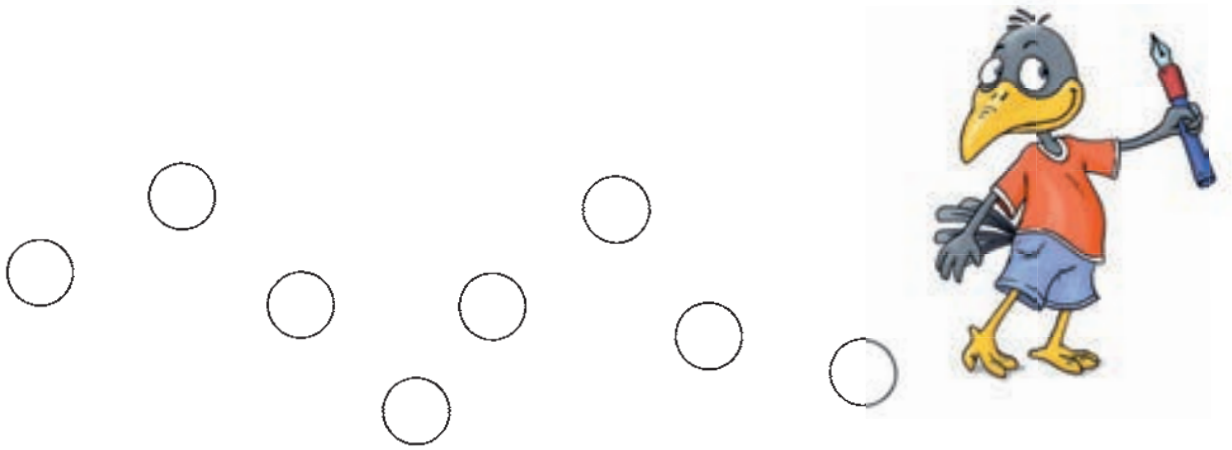

1

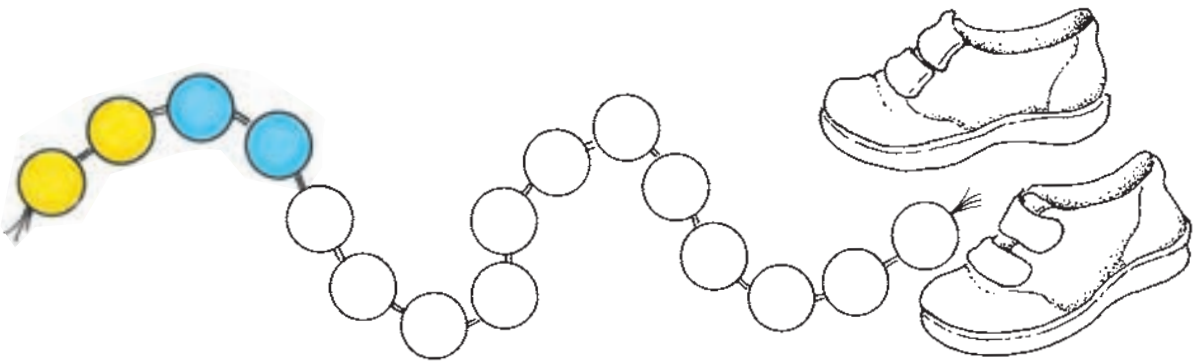

2

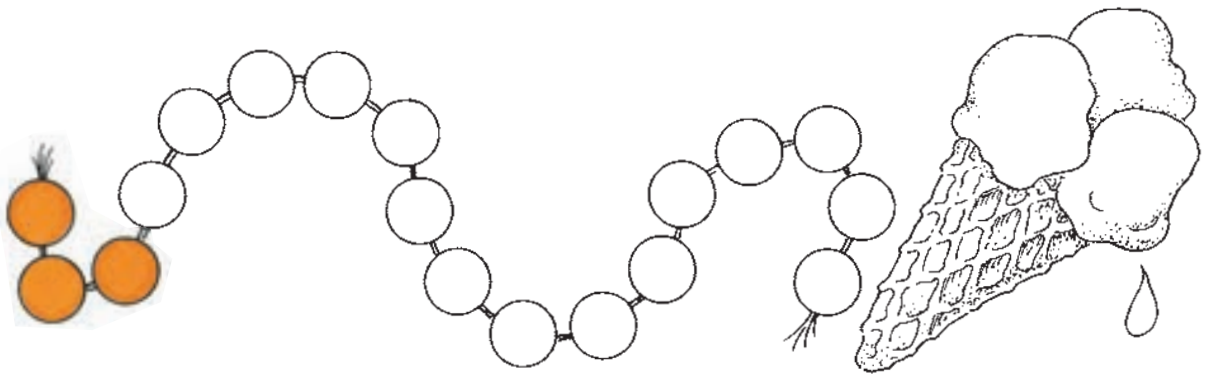

3

Vorübung zur 4, vier

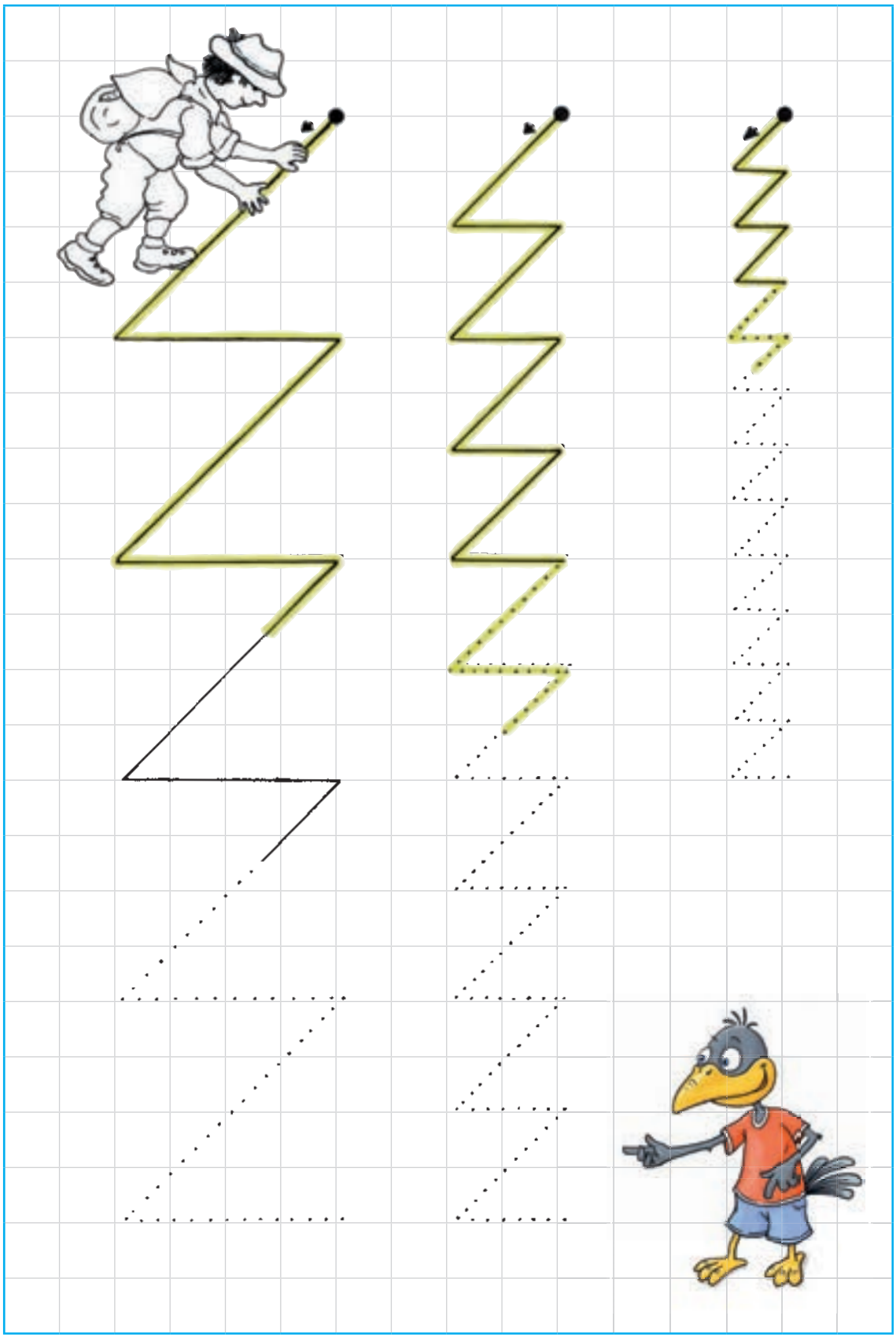

Zeichne ein, wie der Bergsteiger die Felsen hinunterklettert.

Meine Sticker

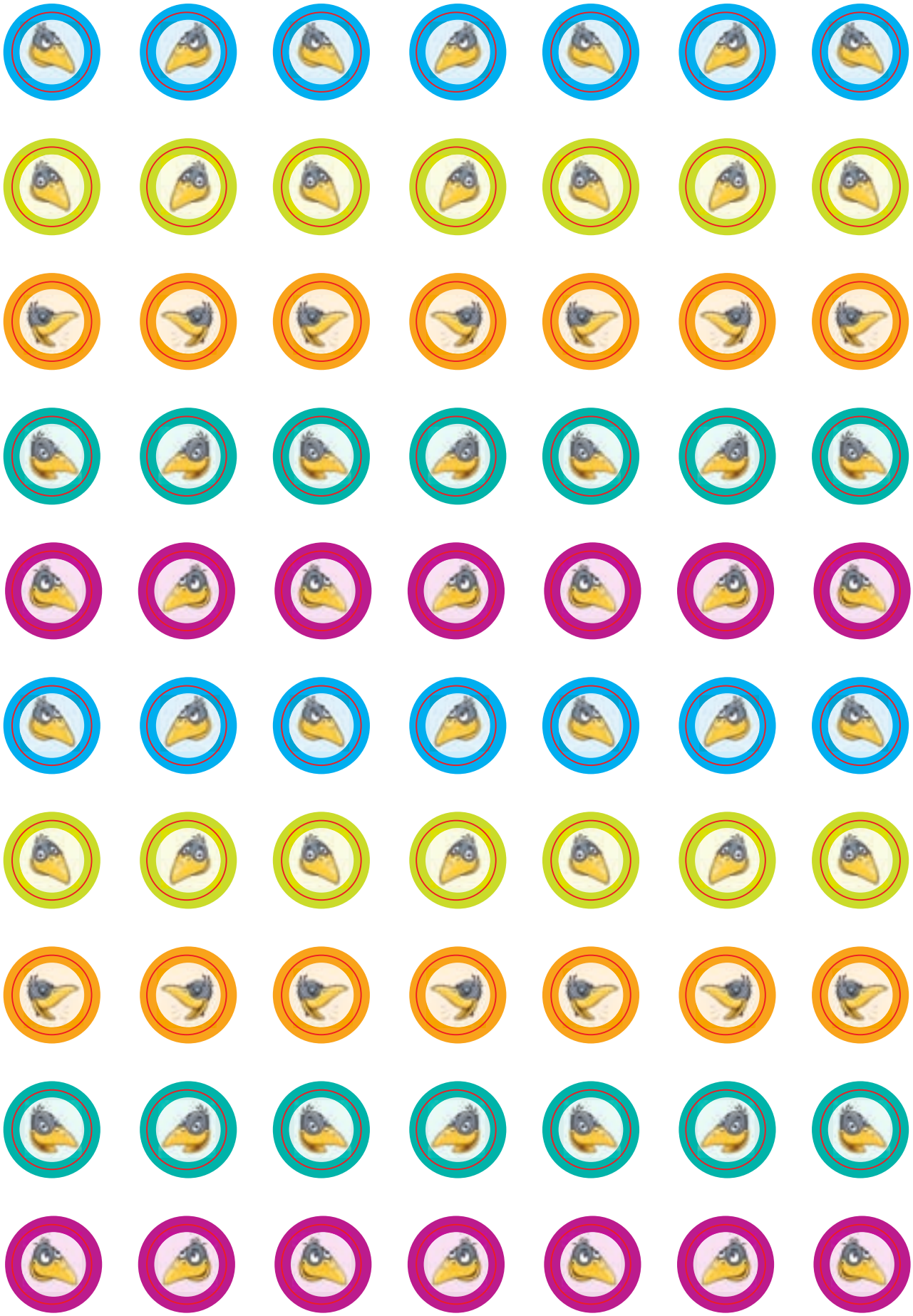